Kg1t2

تقييمات الرياضيات
للمستوى الاول

التيرم الثاني

اعداد

ميس حكمت شلبي

(H.sh)

الاسم / .....

تقييمات الرياضيات التيرم الثاني للمستوى الاول

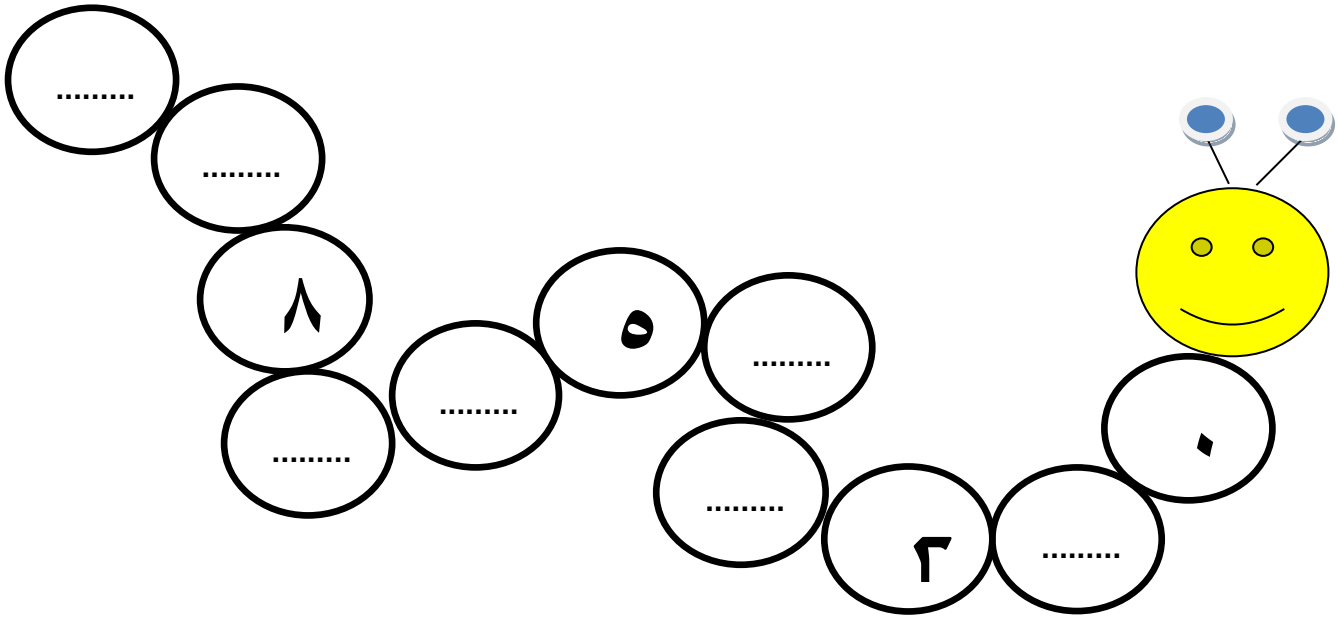

اكمل كتابة الاعداد ولون من درس ٦١ ل ٧٠

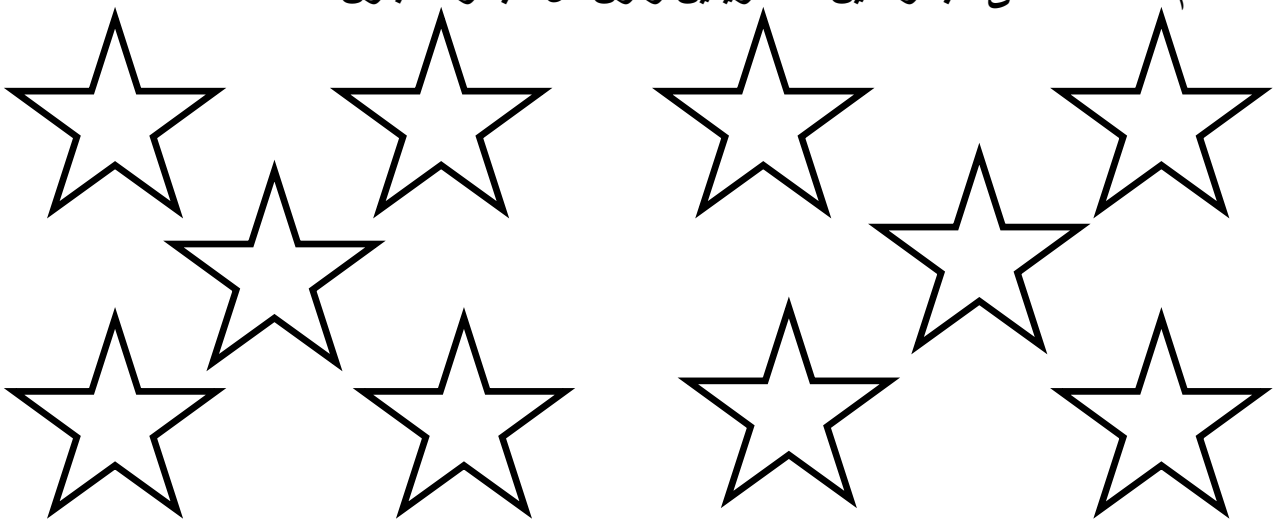

اقسم العدد ١٠ الى مجموعتين متساويتين ولون كل مجموعة بلون مختلف

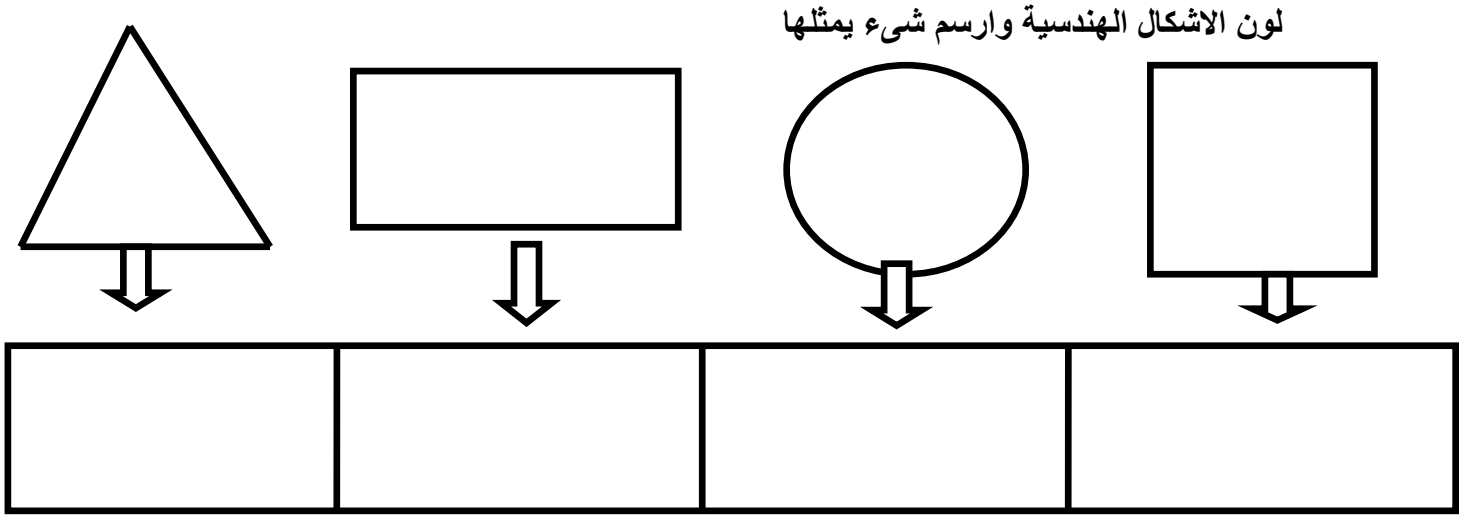

لون الاشكال الهندسية وارسم شيء يمثلها

(H.sh)

تقييمات الرياضيات التيرم الثاني للمستوى الاول

الاسم / .....

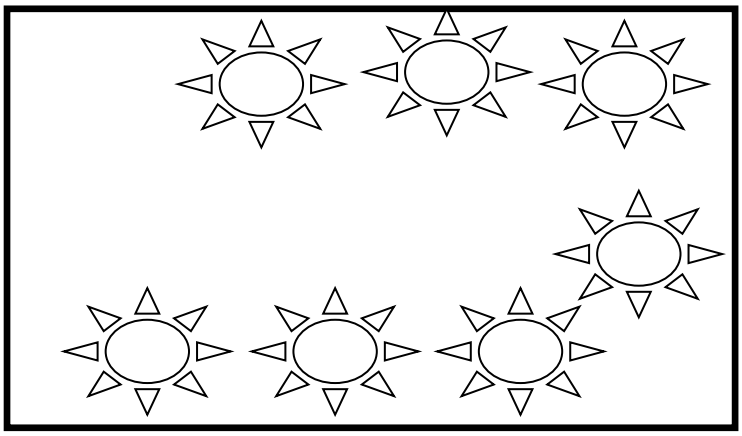

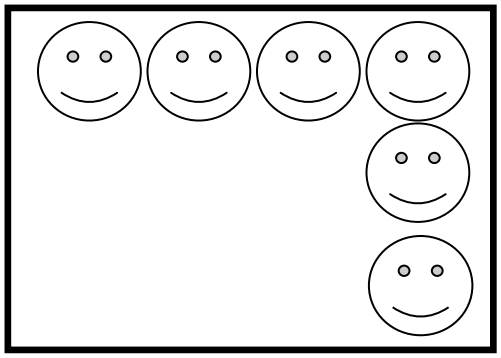

اكمل العدد ١٠ ولون من درس ٧١ ل ٨٠

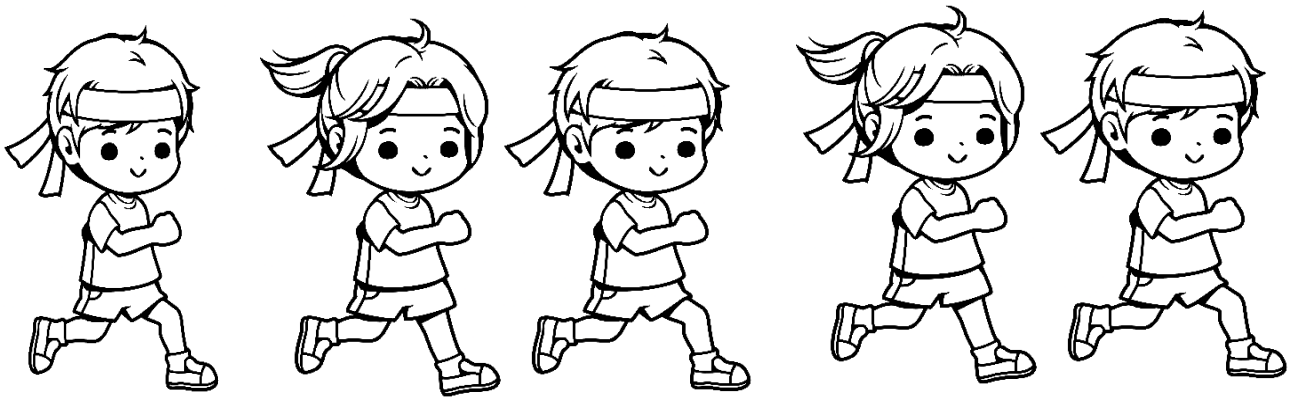

ضع دائرة حول الثاني والخامس ولون

انطق وميز المكان ولون

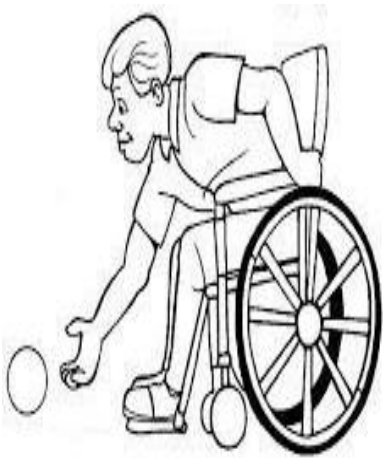

اين الكرة ؟ اسفل ---- اعلى

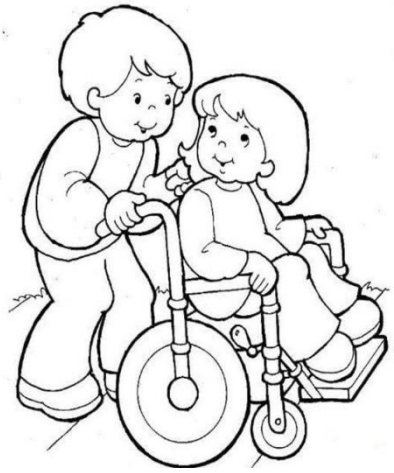

اين الولد ؟ امام ---- خلف

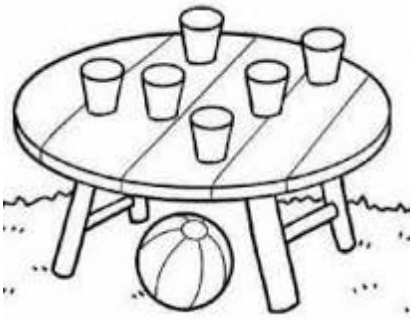

اين الاكواب ؟ فوق --- تحت

(H.sh)

الاسم / .....

تقييمات الرياضيات التيرم الثاني للمستوى الاول

ابتكار مسائل طرح وجمع وحلها حتى العدد ١٠ من درس ٨١ ل ٩٠

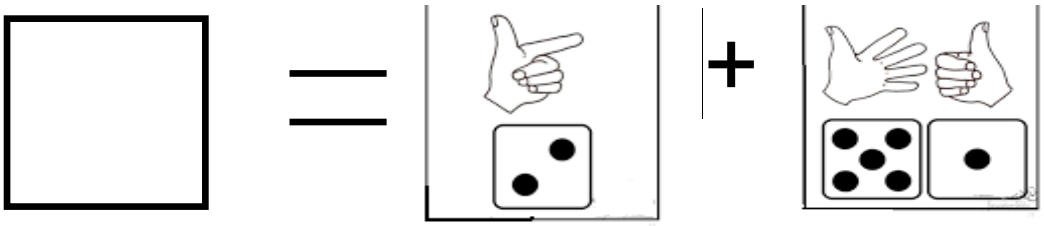

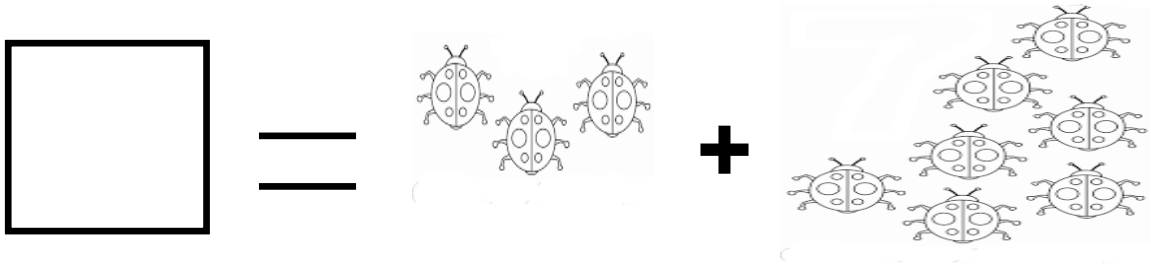

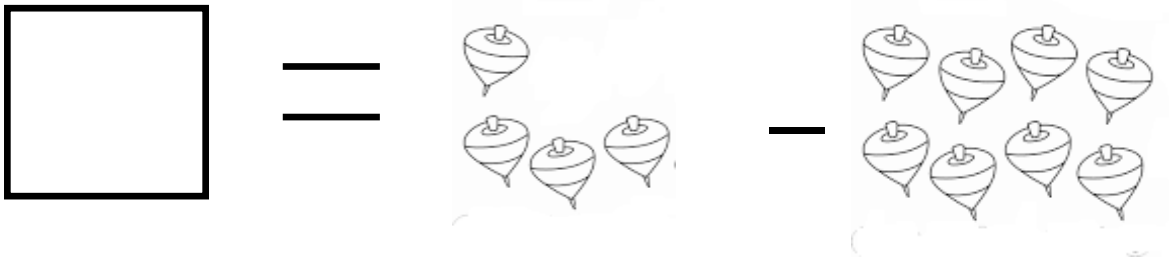

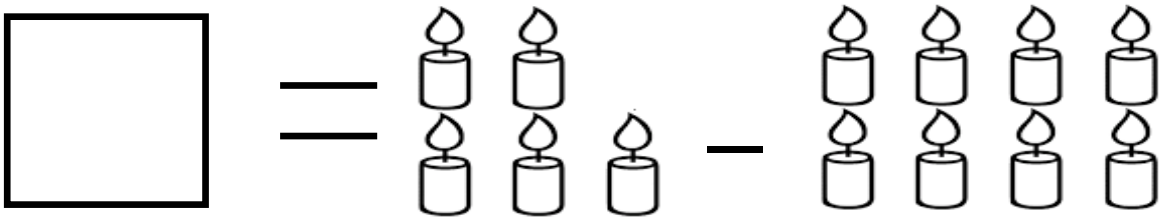

استخدم خط الاعداد

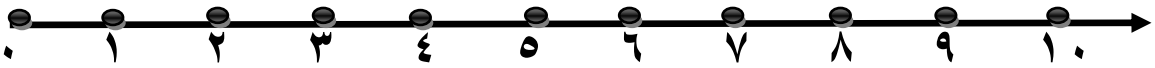

هيا بنا نسمي الاشكال

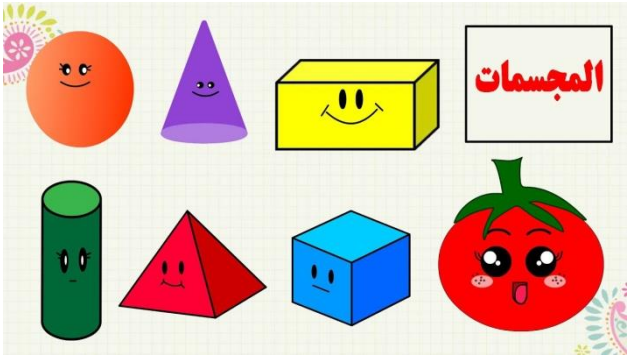

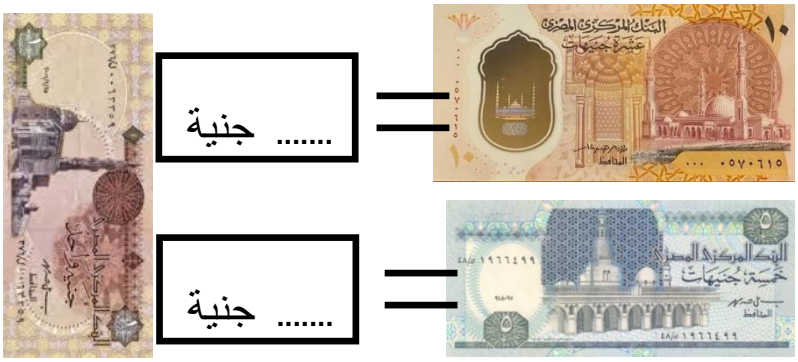

(H.sh)

الاسم / .....

تقييمات الرياضيات التيرم الثاني للمستوى الاول

هيا بنا نلون الاطول

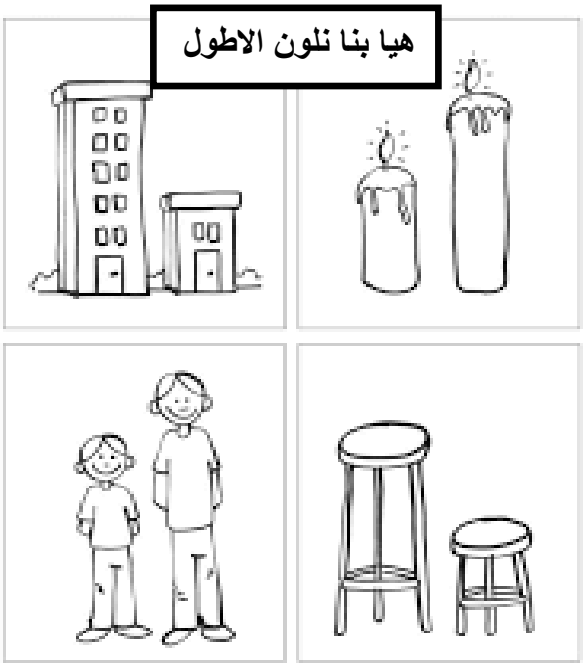

لون دائرة الاثقل

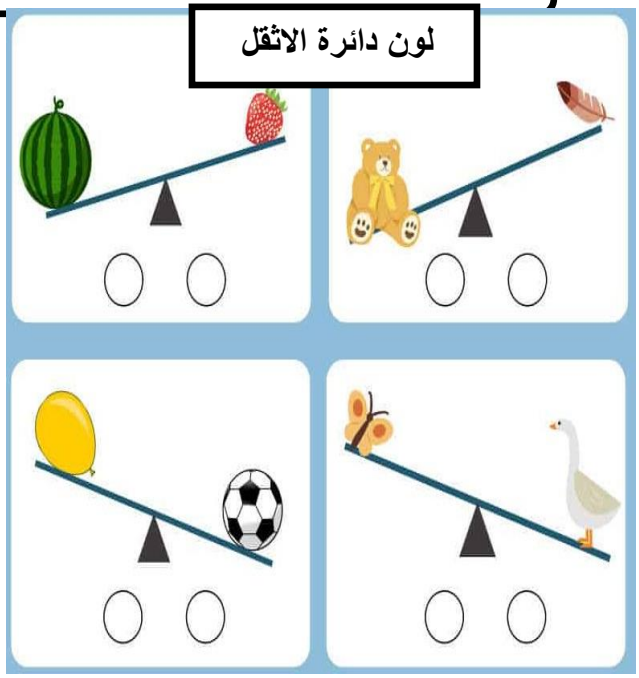

من درس ٩١ ل ١٠٠

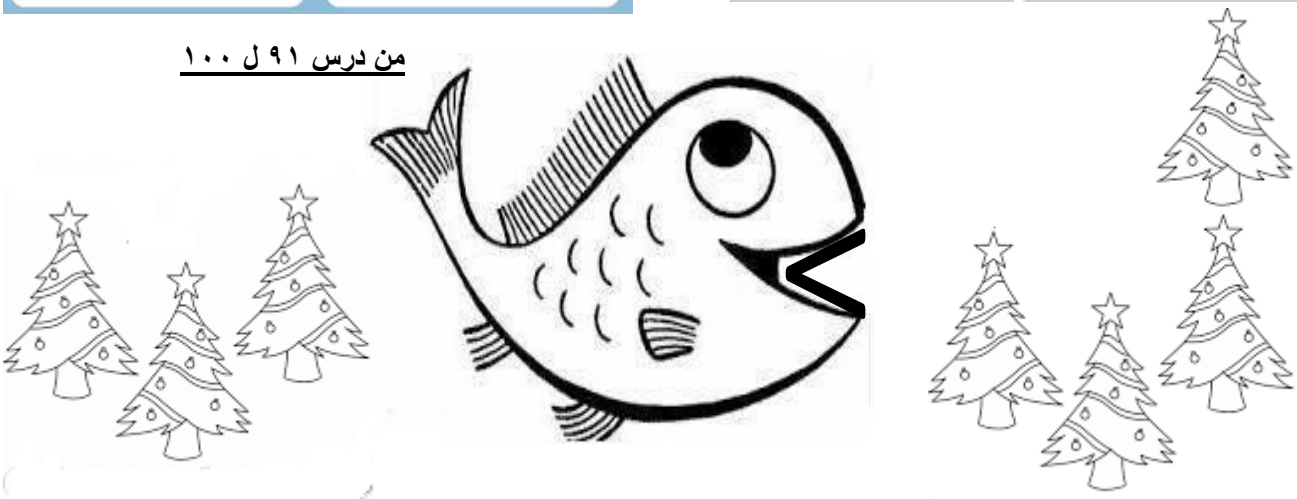

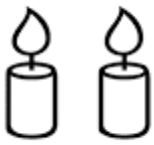

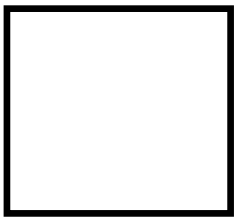

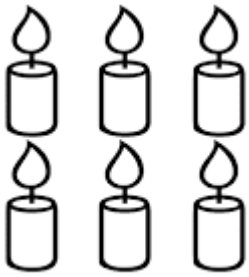

رتب الاعداد من الاصغر الى الاكبر

	٢	٤	١	٣	

(H.sh)

تقييمات الرياضيات التيرم الثاني للمستوى الاول

الاسم / .....

ارسم حسب العدد

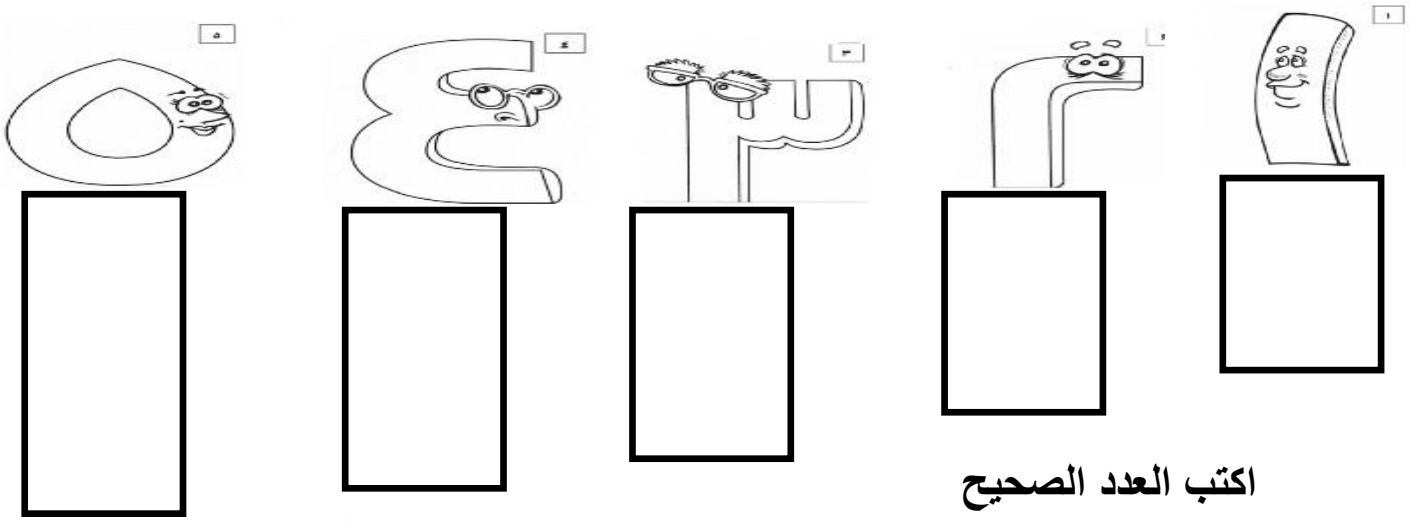

من درس ١٠١ ل ١١٠

اكتب العدد الصحيح

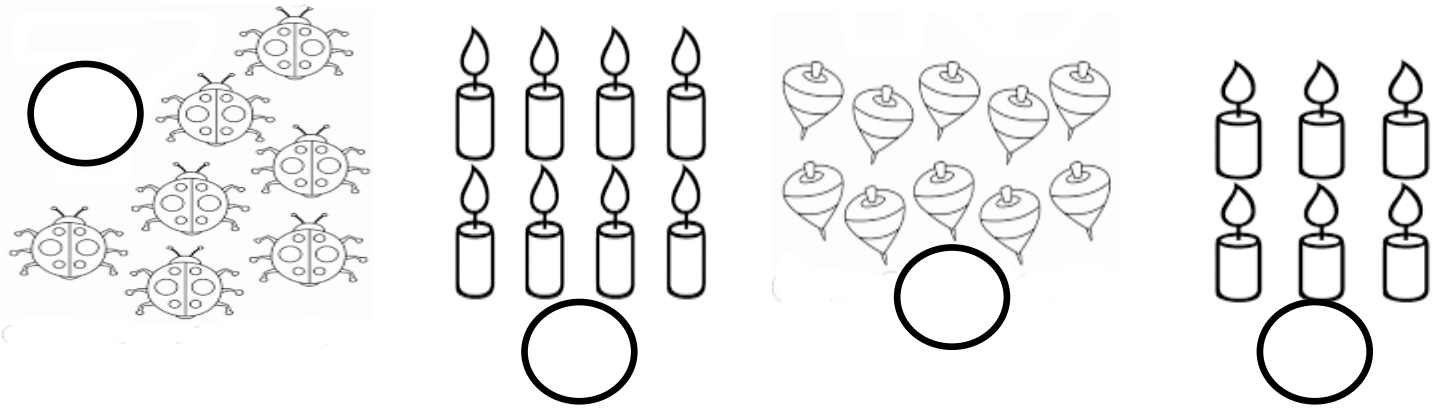

ضع العلامة المناسبة (< ,=, >)

٦	.....	٩
٤	.....	٥
٤	.....	٣
١٠	.....	٧

تقييمات الرياضيات التيرم الثاني للمستوى الاول

الاسم / .....

هيا بنا نجمع ونطرح

من درس ١١١ ل ١٢٠

٤	-	٢	=	.....		٩	+	١	=	.....
٦	-	٣	=	.....		٧	+	٢	=	.....
٧	-	١	=	.....		٥	+	٣	=	.....
٥	-	٠	=	.....		٦	+	١	=	.....
٨	-	٤	=	.....		٣	+	٣	=	.....
٧	-	٥	=	.....		٤	+	١	=	.....
٩	-	٦	=	.....		٢	+	٢	=	.....
١	-	١	=	.....		٥	+	٥	=	.....
٦	-	٠	=	.....		٤	+	٤	=	.....
٣	-	٣	=	.....		٣	+	٣	=	.....